La symétrie centrale.

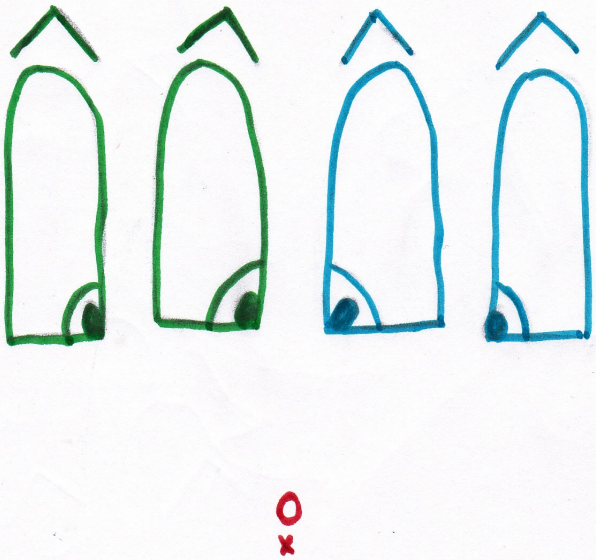

Est-ce que la figure bleue est la symétrique de la figure verte <u>par rapport au point O</u> ?

- oui
- non.

La symétrie centrale

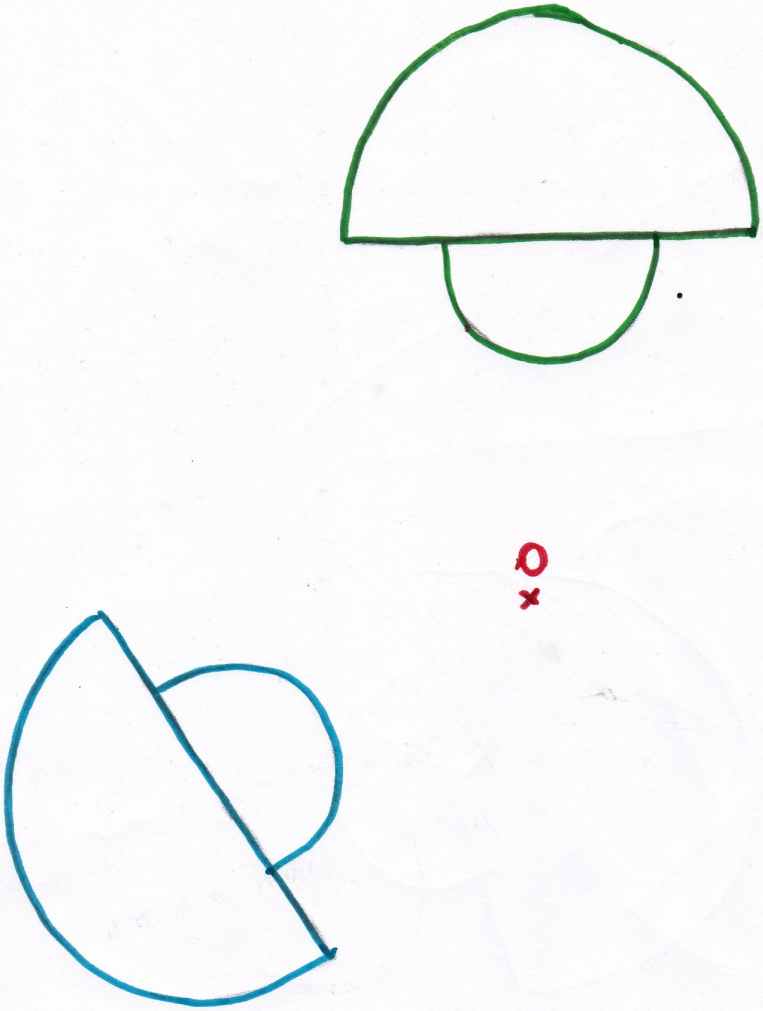

Est-ce que la figure bleue est la symétrique de la figure verte <u>par rapport à O</u> ?

- oui
- non.

La symétrie centrale

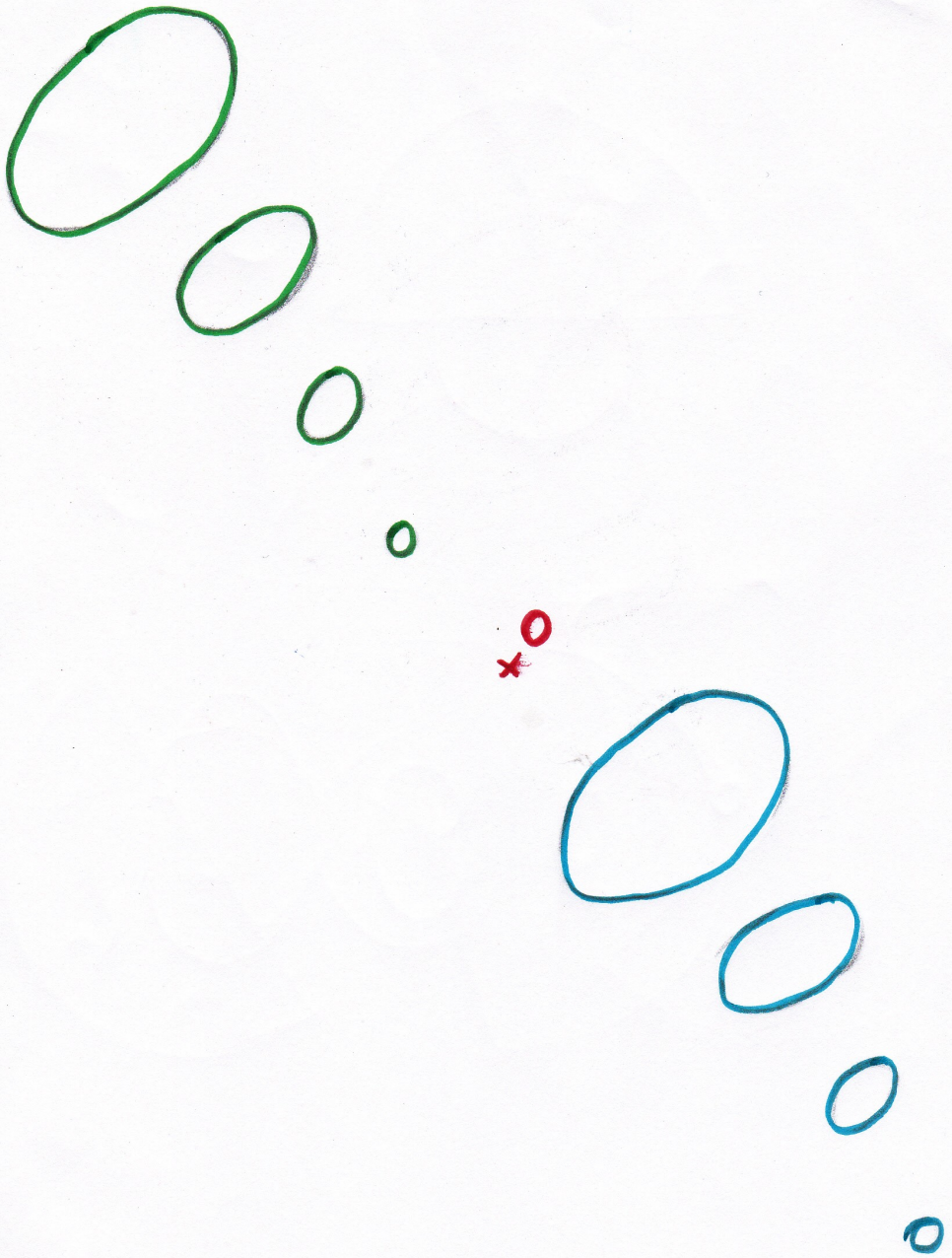

Est-ce que la figure bleue est la symétrique de la figure verte <u>par rapport au point O</u> ?

- oui
- non

La symétrie centrale

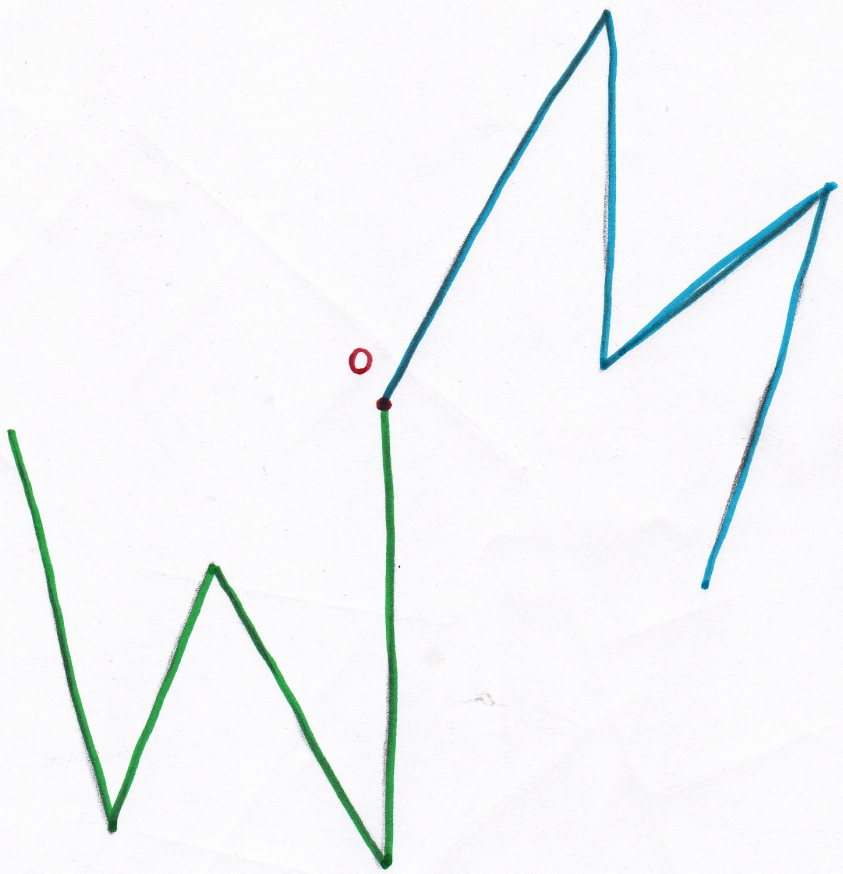

Est ce que la figure bleue est la symétrique de la figure verte par rapport au point O ?

o oui

o non.

La symétrie centrale

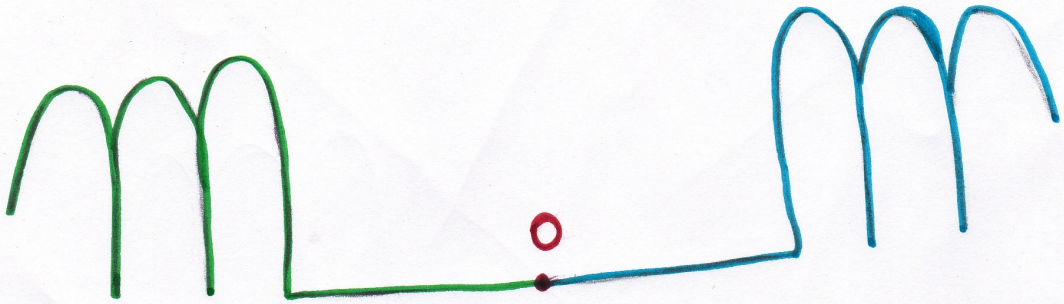

Est-ce que la figure verte est la symétrique de la figure bleue par rapport au point O ?

- oui
- non.

La symétrie centrale

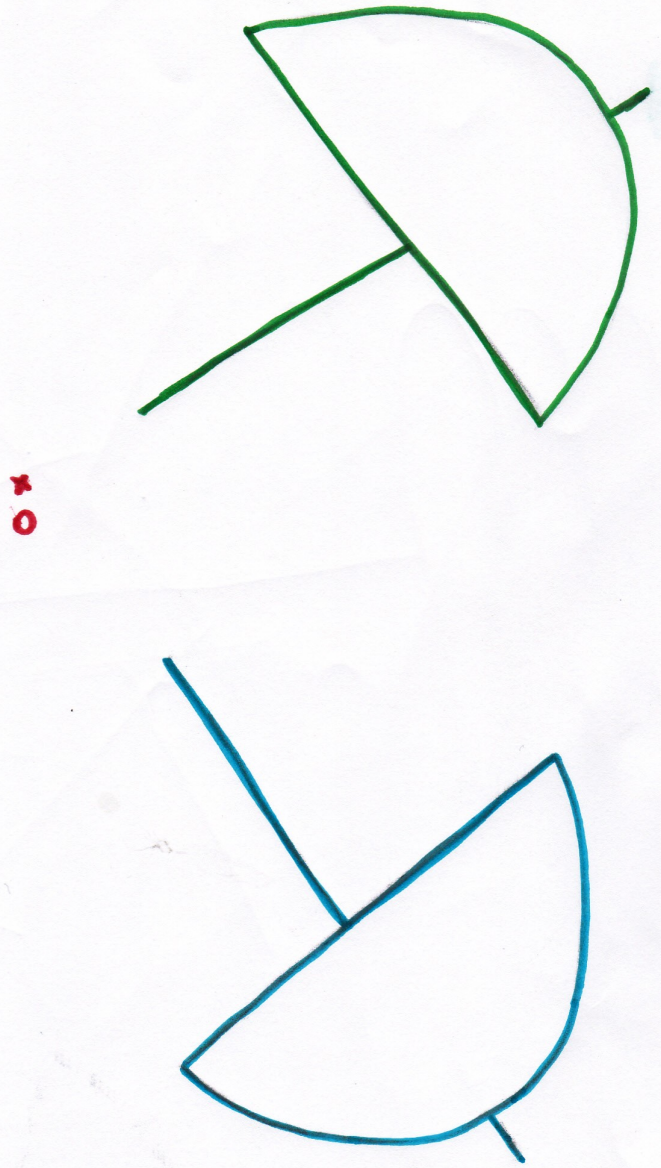

Est-ce que la figure bleue est la symétrique de la figure verte par rapport au point O ?

- oui
- non.

La symétrie centrale

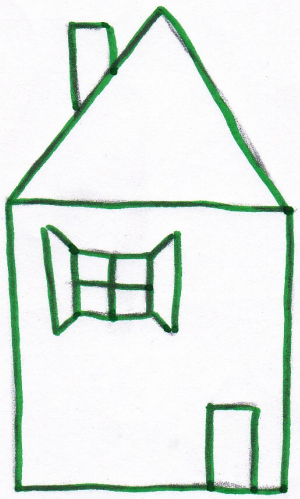

×O

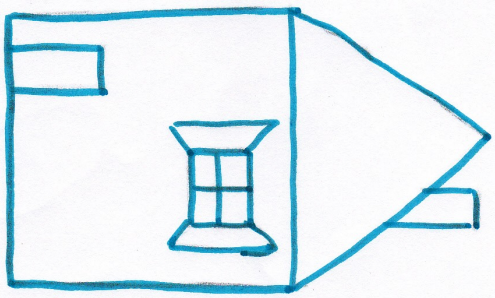

Est-ce que la figure bleue est la symétrique de la figure verte <u>par rapport au point O</u>?

- oui
- non

La symétrie centrale.

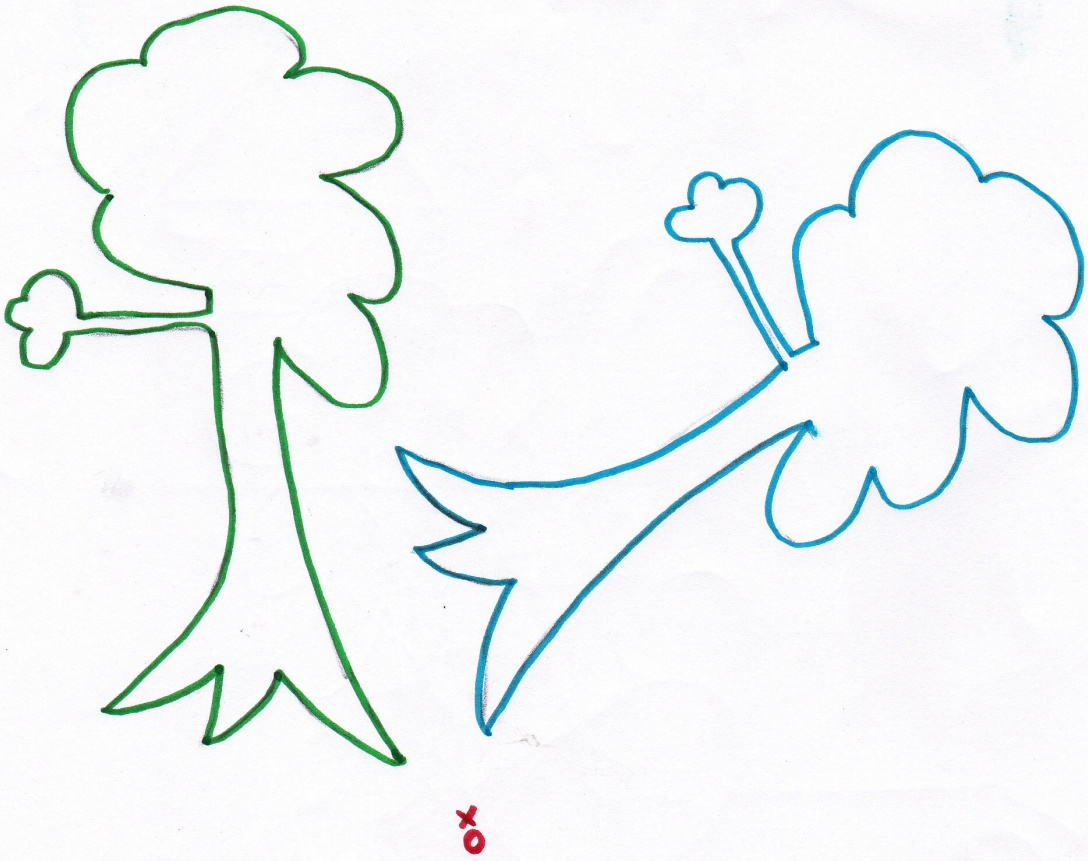

Est-ce que la figure bleue est la symétrique de la figure verte par rapport au point O?

- oui
- non.

La symétrie centrale

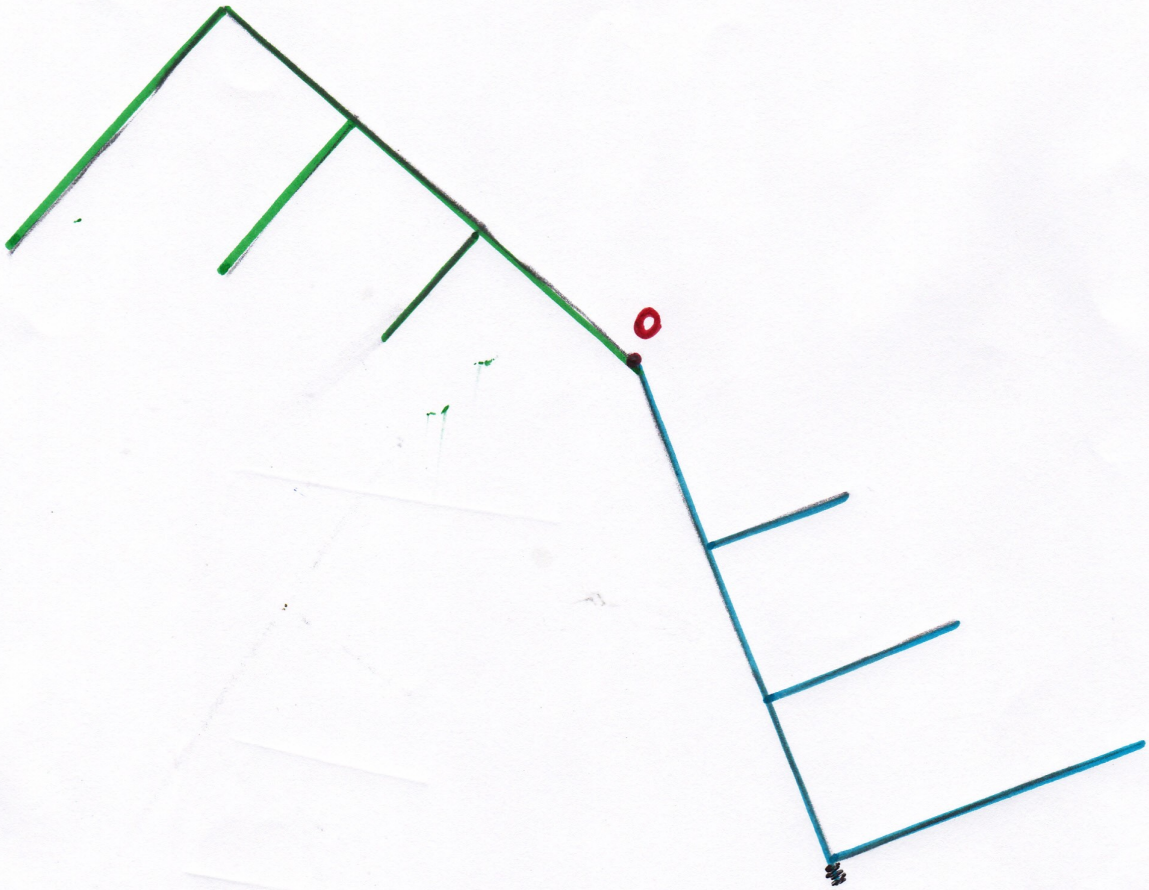

Est-ce que la figure bleue est le symétrique de la figure verte par rapport au point O ?

- oui
- non.