Colle les masses utilisées pour peser les objets suivants :

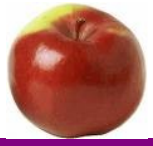

La pomme pèse 165 grammes :

Le pain pèse 780 grammes :

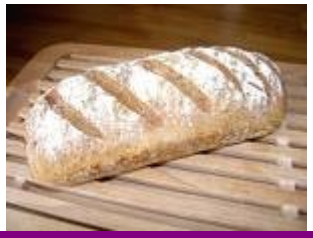

Un yaourt pèse 125 grammes :

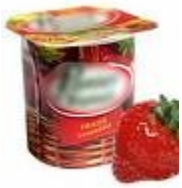

Colle les masses utilisées pour peser les objets suivants :

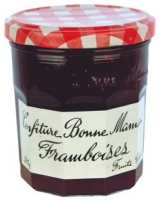

Le pot de confiture pèse 370 grammes :

Le paquet de chips pèse 200 grammes :

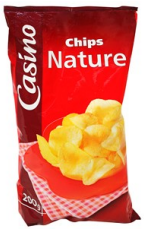

Un pot de pâté pèse 180 grammes :

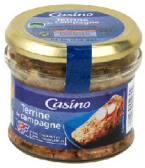

Colle les masses utilisées pour peser les objets suivants :

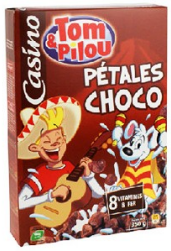

Le paquet de céréales pèse 350 grammes :

Un paquet de riz complet pèse 450 grammes :

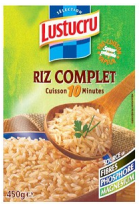

Un bocal d'olives pèse 355 grammes :

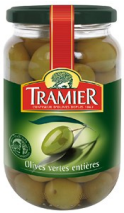

Colle les masses utilisées pour peser les objets suivants :

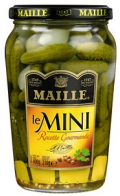

Un pot de cornichon pèse 210 grammes :

Un bocal de sauce tomate pèse 420 grammes :

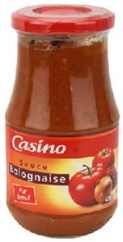

Une boite de miettes de thon pèse 160 grammes :

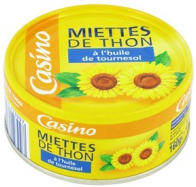

Colle les masses utilisées pour peser les objets suivants :

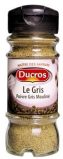

Le pot de poivre 40 grammes :

Une grosse boite de raviolis pèse 800 grammes :

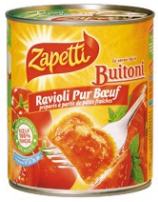

Une petite boite de carottes pèse 265 grammes :

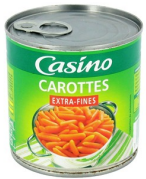

Colle les masses utilisées pour peser les objets suivants :

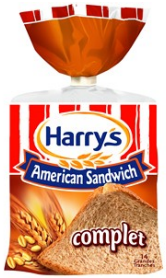

Le paquet de pain de mie pèse 600 grammes :

La boite de sel pèse 750 grammes :

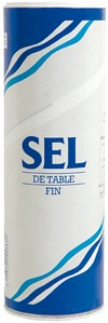

Une boite de petits pois pèse 280 grammes :

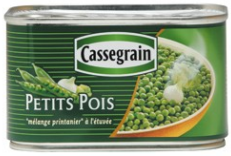

Colle les masses utilisées pour peser les objets suivants :

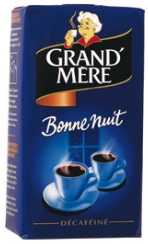

Le paquet de café pèse 250 grammes :

Le paquet de croûtons pèse 90 grammes :

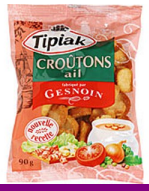

Le paquet de 4 compotes à la fraise pèse 400 grammes :

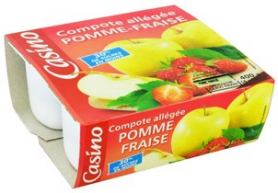

Colle les masses utilisées pour peser les objets suivants :

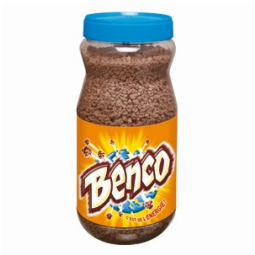

Le pot de chocolat en poudre pèse 400 grammes :

Le pot de poivre pèse 100 grammes :

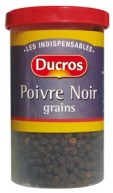

Un pot de nutella pèse 750 grammes :

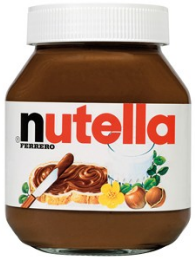

Colle les masses utilisées pour peser les objets suivants :

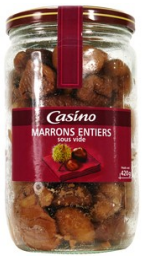

Un pot de marron entier 420 grammes :

Un paquet de biscottes pèse 300 grammes :

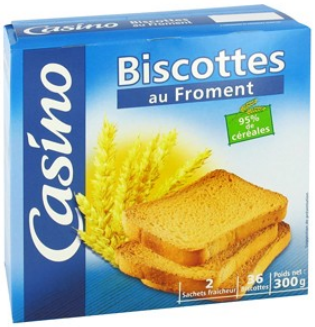

Un pot de mayonnaise pèse 235 grammes :

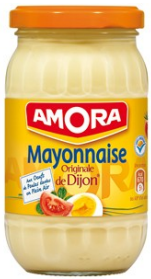

Colle les masses utilisées pour peser les objets suivants :

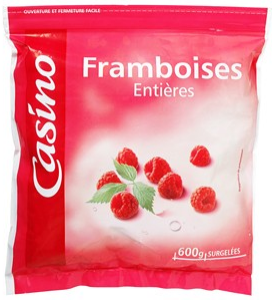

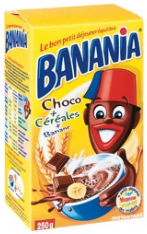

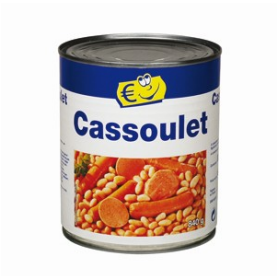

Un paquet de framboises surgelées pèse 600 grammes :

Le paquet de chocolat en poudre pèse 250 grammes :

Une boite de cassoulet pèse 840 grammes :

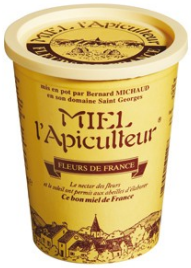

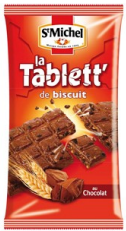

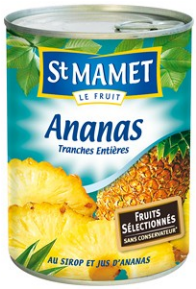

Colle les masses utilisées pour peser les objets suivants :

Le pot de miel pèse 500 grammes :

Ces biscuits au chocolat pèsent 80 grammes :

Une boite d'ananas au sirop pèse 570 grammes :

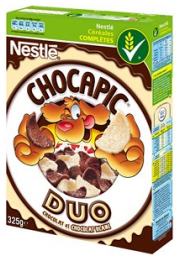

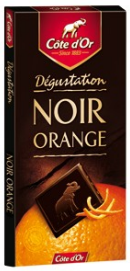

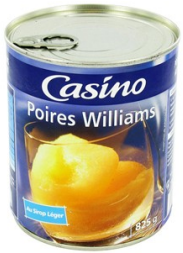

Colle les masses utilisées pour peser les objets suivants :

Le paquet de céréales pèse 325 grammes :

Une tablette de chocolat pèse 100 grammes :

Une boite de poires au sirop pèse 455 grammes :

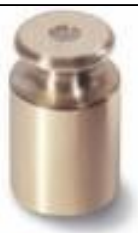 500 g	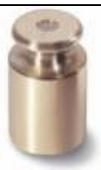 200 g	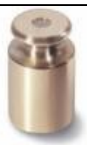 100 g	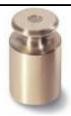 50 g	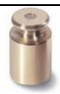 20 g	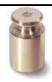 10 g	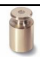 5 g
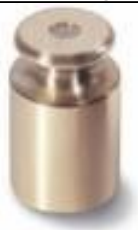 500 g	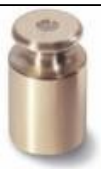 200 g	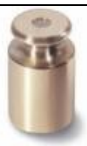 100 g	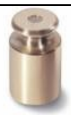 50 g	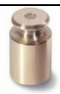 20 g	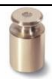 10 g	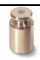 5 g
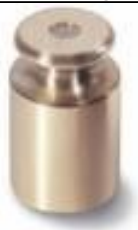 500 g	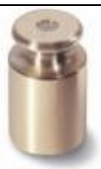 200 g	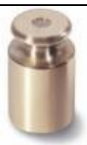 100 g	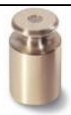 50 g	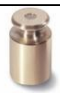 20 g	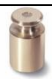 10 g	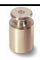 5 g
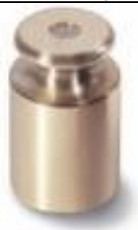 500 g	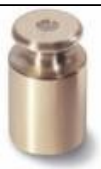 200 g	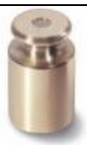 100 g	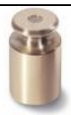 50 g	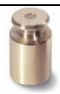 20 g	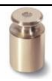 10 g	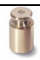 5 g
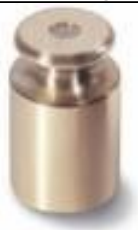 500 g	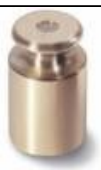 200 g	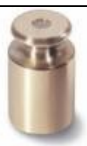 100 g	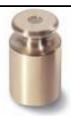 50 g	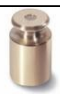 20 g	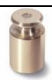 10 g	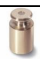 5 g
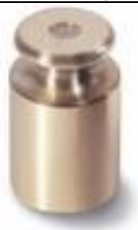 500 g	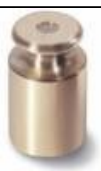 200 g	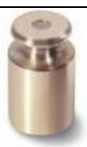 100 g	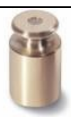 50 g	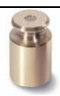 20 g	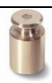 10 g	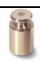 5 g
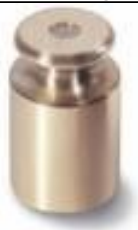 500 g	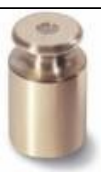 200 g	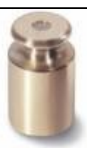 100 g	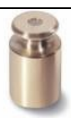 50 g	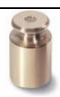 20 g	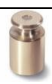 10 g	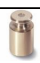 5 g
500 g	200 g	100 g	50 g	20 g	10 g	5 g